Ключ к заданию по олимпиаде «СПЕКТР»
Секция «Технология»
Очный этап.

Задание 1. Механические передач.

Напишите названия представленных в таблице видов механических передач.

№	Инструмент	Название
1.	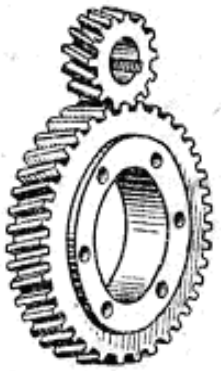	Зубчатая косозубая
2.	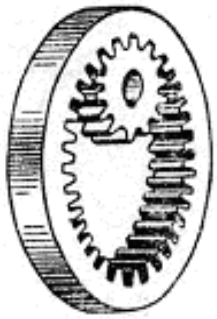	Зубчатая с внутренним зацеплением
3.	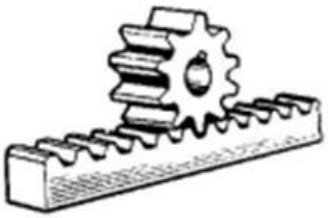	Реечная

Задание 2. Инструменты

На фото изображены инструменты. Для каждого из них определите:

- название;
- назначение.

№	Инструмент	Название	Назначение
1.	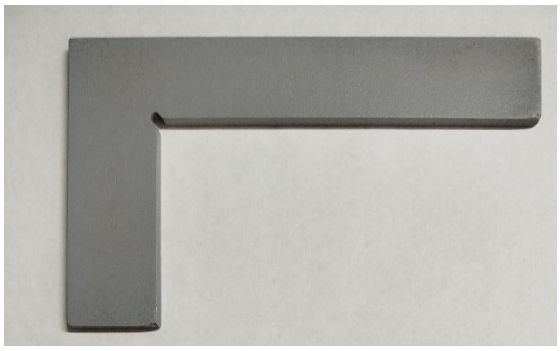	Угольник	Проверка углов 90º
2.	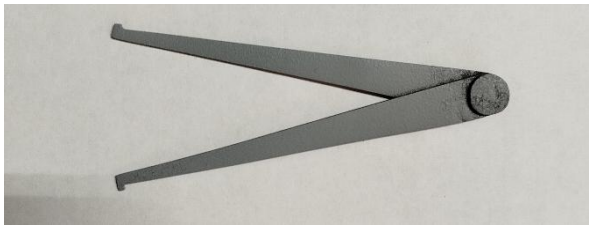	Нутромер	Измерение внутренних размеров
3.	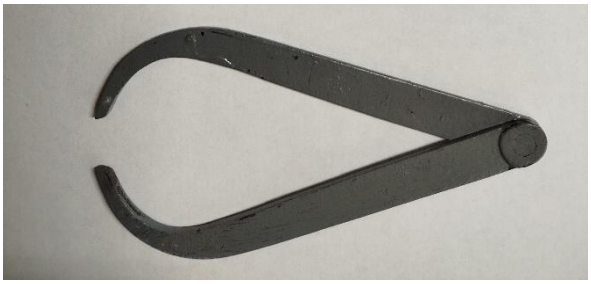	Кронциркуль	Измерение наружных размеров

Задание 3.

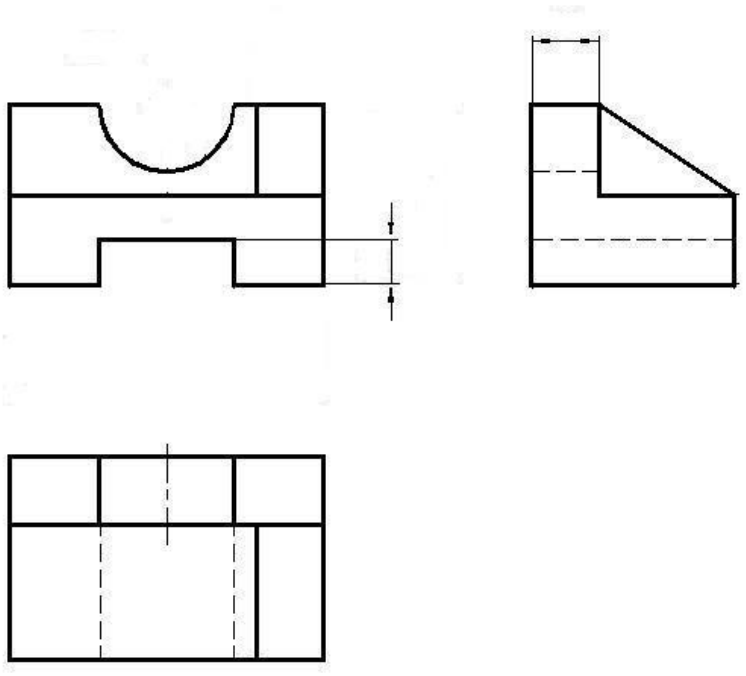

Чертеж детали

На рисунке изображен чертеж детали в трех проекциях с обозначением размеров. Выполните чертеж или эскиз в трех проекциях этой же детали с обозначением двух недостающих размеров.

Задание 4. Измерение штангенциркулем

Для детали, показанной на фотографии, укажите размеры (в мм с точностью до десятой доли), измеренные с помощью штангенциркуля.

Измерение 1 – 32 мм

Измерение 2 – 38,7

Измерение 3 – 31 мм

Измерение 1

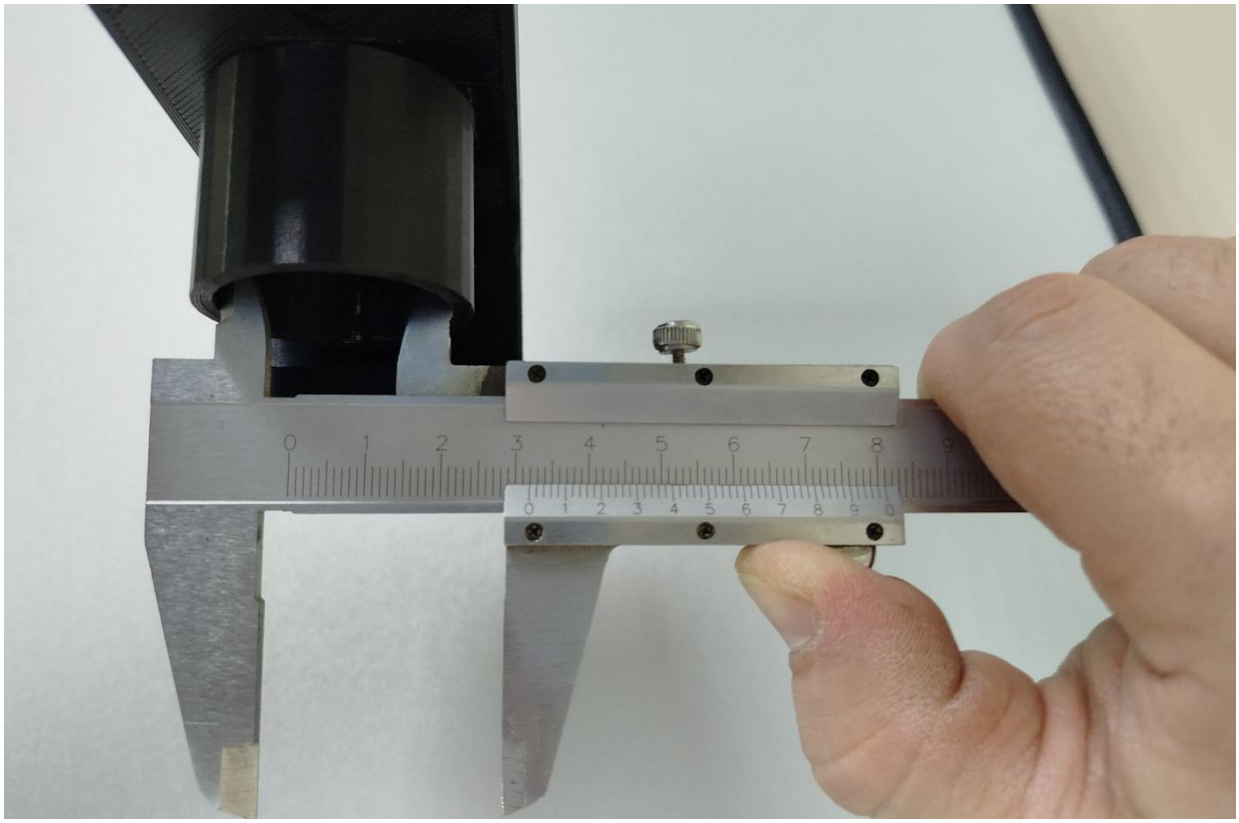

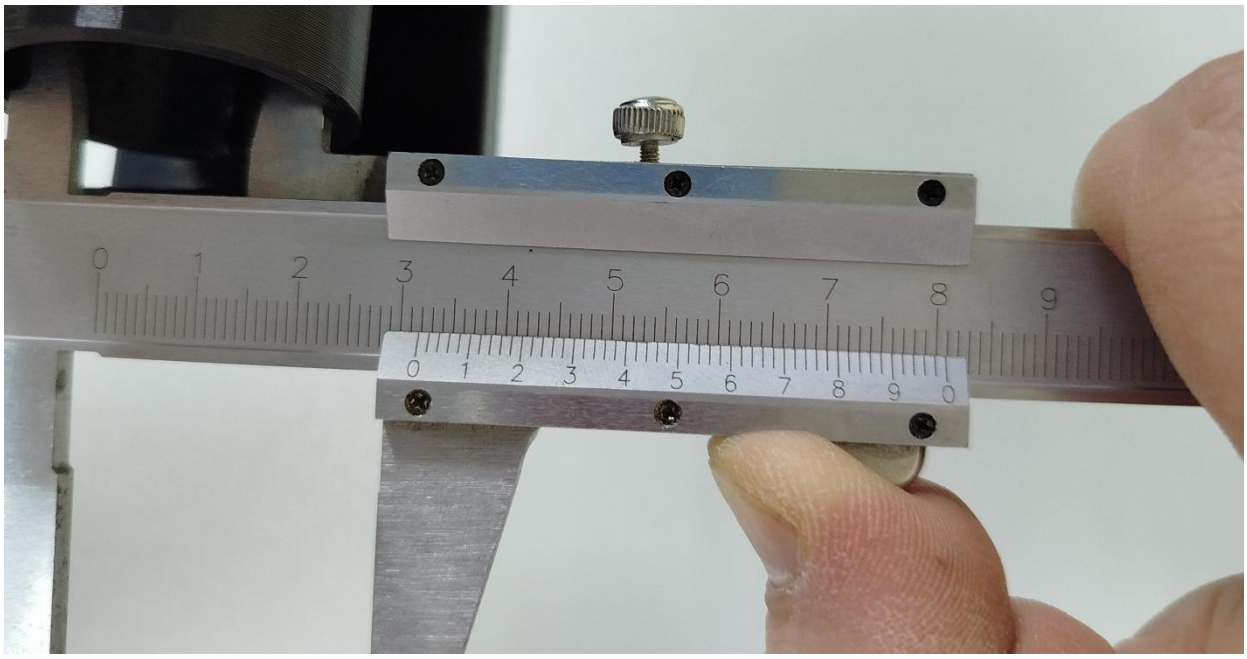

Измерение 2

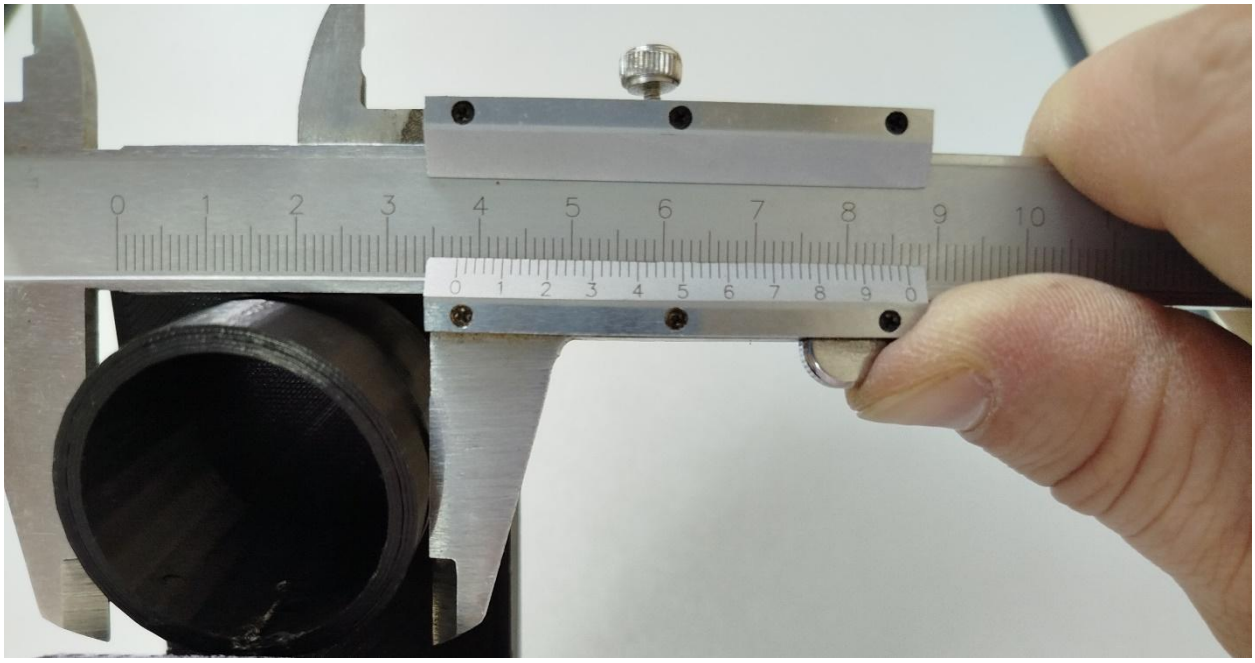

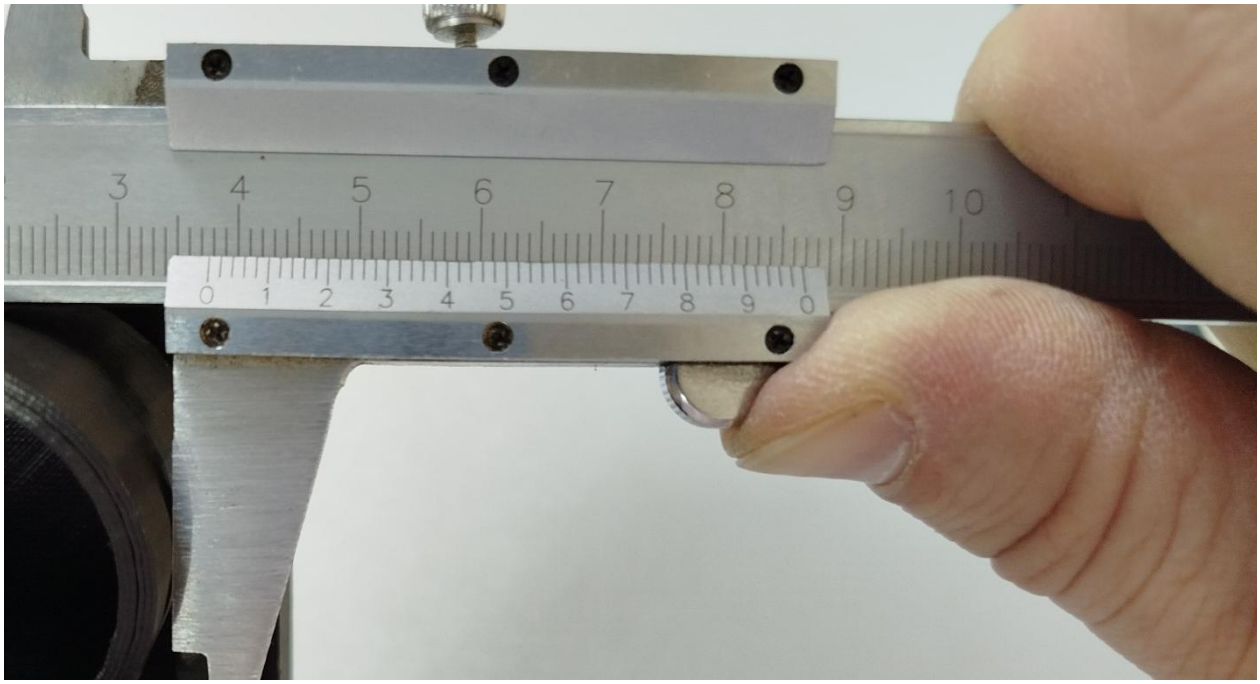

Измерние 3

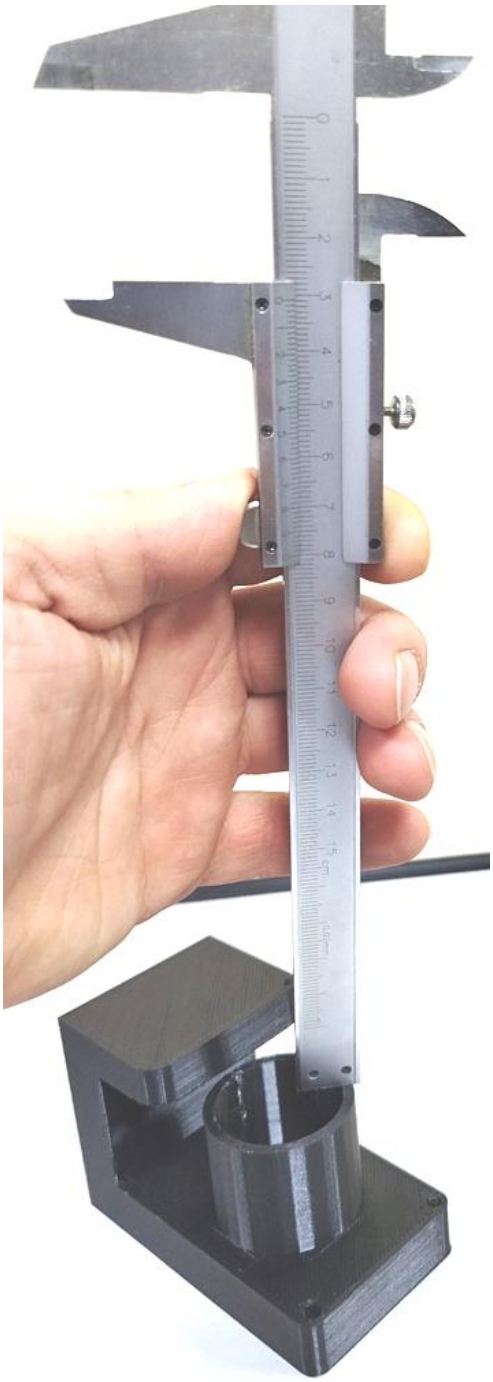

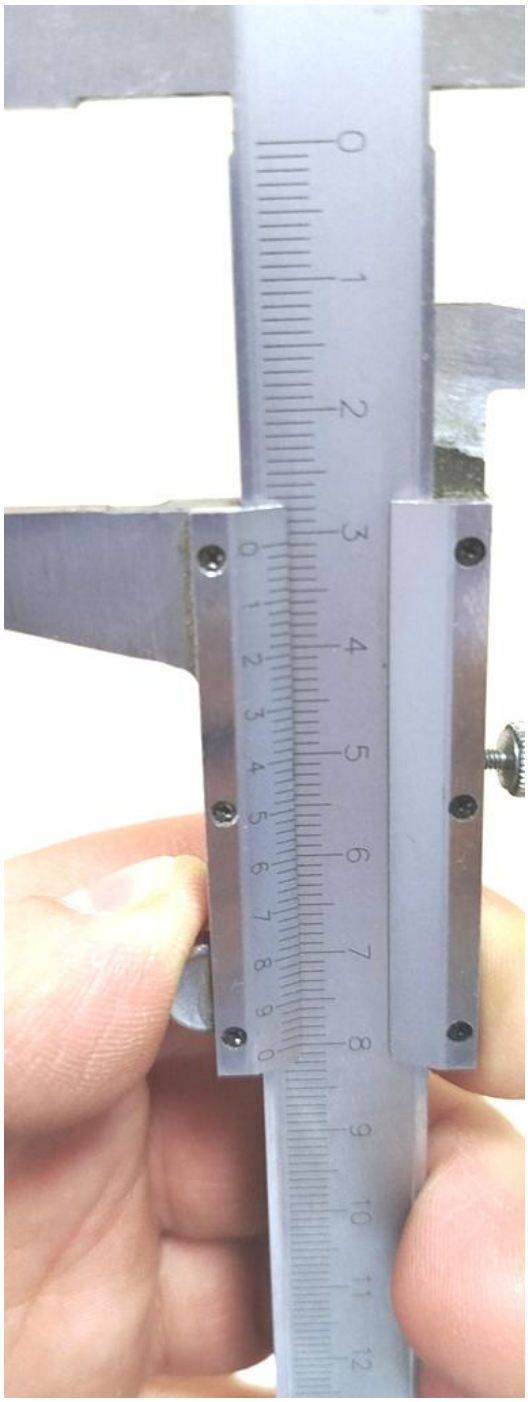

Задание 5. «Работа мастера»

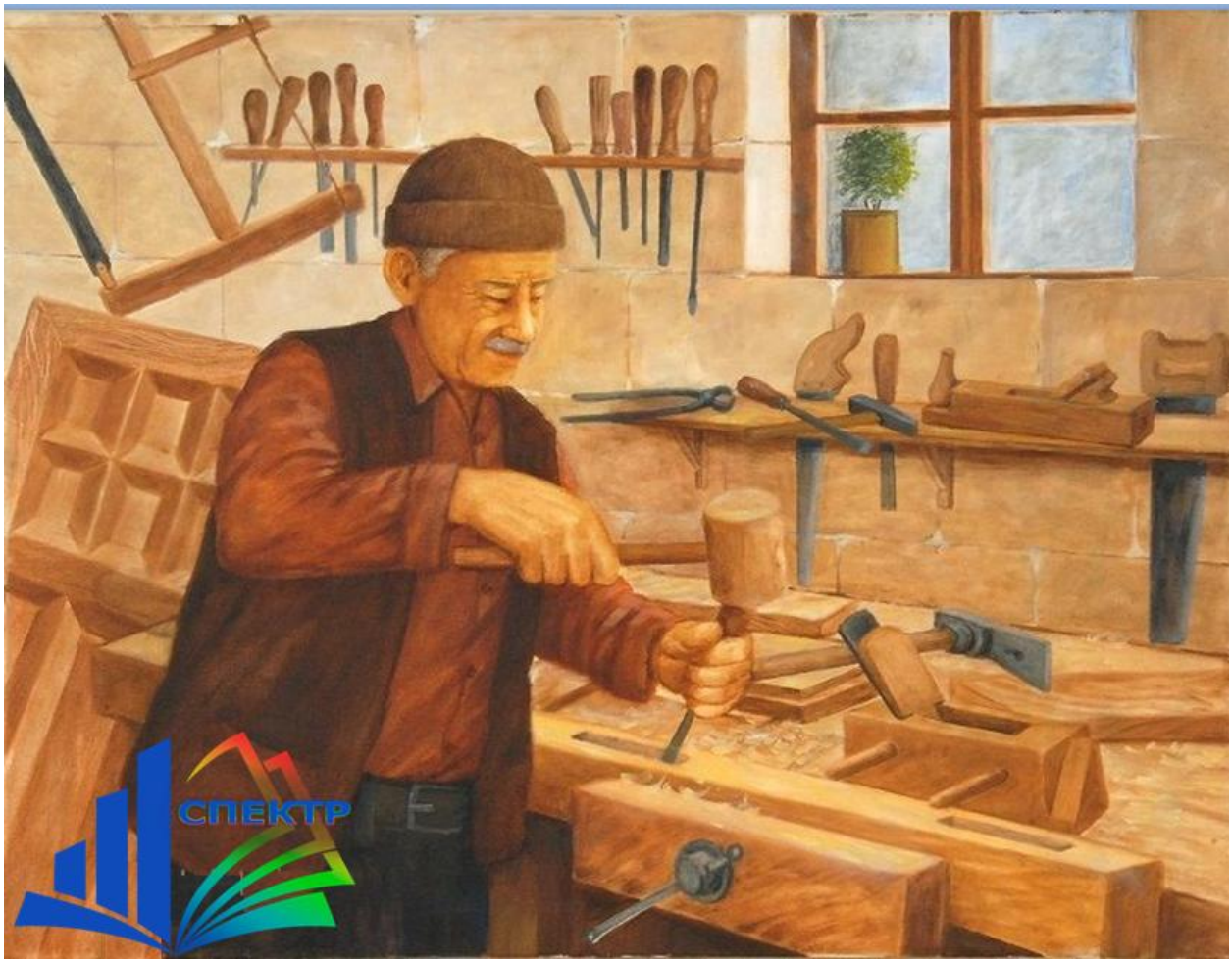

На картинах многих художников запечатлены различные профессии. Рассмотрите картину М.А. Диярбакирлыоглу, посвященную одному из известных ремесел.

Назовите:

а) профессию специалиста, ответ обоснуйте;

б) технологическую операцию, выполняемую представителем данной профессии.

Бланк ответа

а)	Профессия	Столяр. Потому что выполняет точные работы по обработке древесины.
б)	Технологическая операция	Долбление.
